Grade 2 Counting Money Worksheet

Counting money – the 4 coins plus $1 and $5 bills

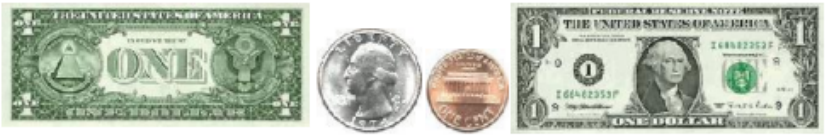

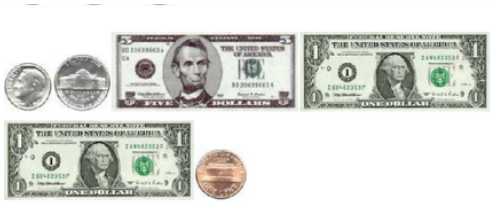

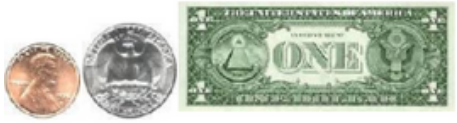

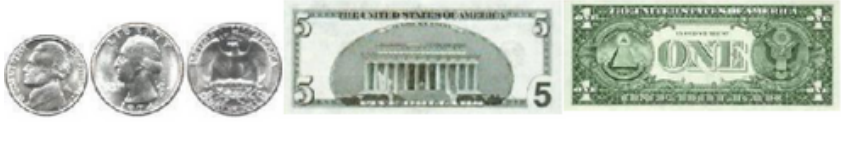

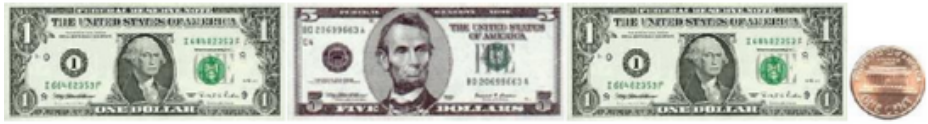

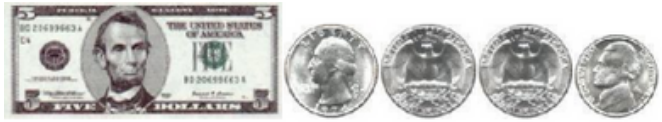

Add the coins

Grade 2 Counting Money Worksheet

Counting money – the 4 coins plus $1 and $5 bills

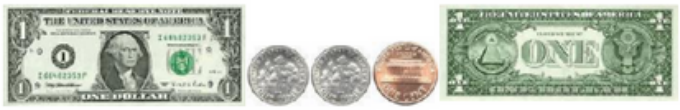

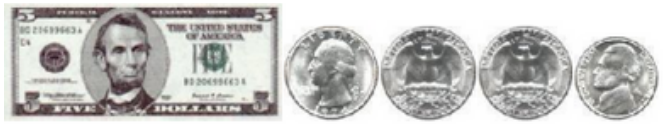

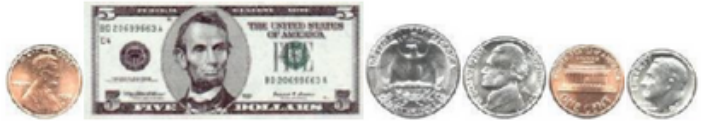

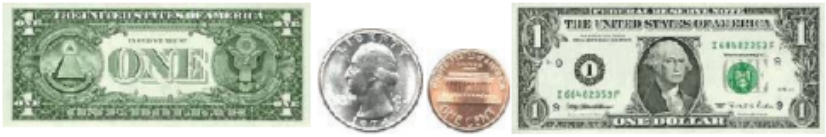

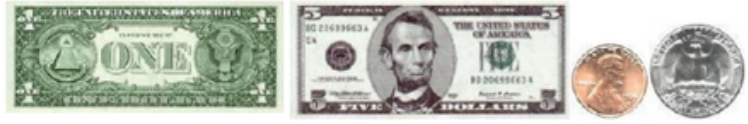

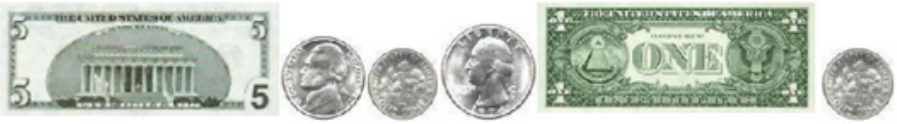

Add the coins

Grade 2 Counting Money Worksheet

Counting money – the 4 coins plus $1 and $5 bills

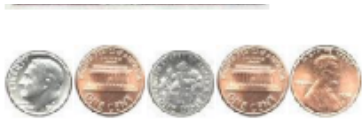

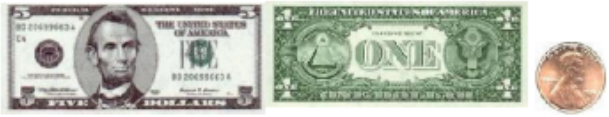

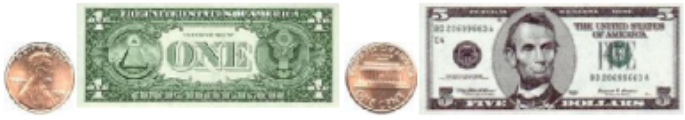

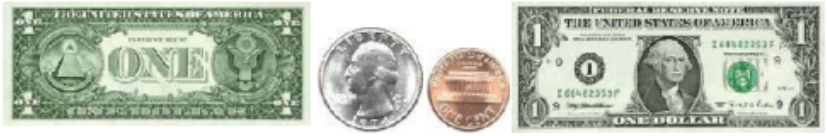

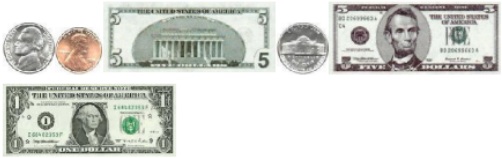

Add the coins

Grade 2 Counting Money Worksheet

Counting money – the 4 coins plus $1 and $5 bills

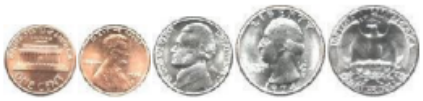

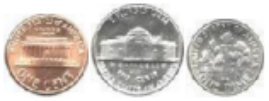

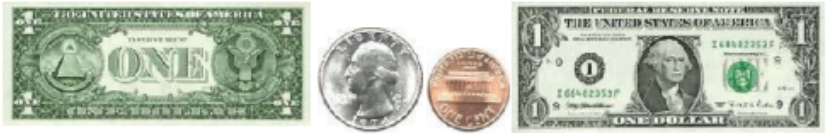

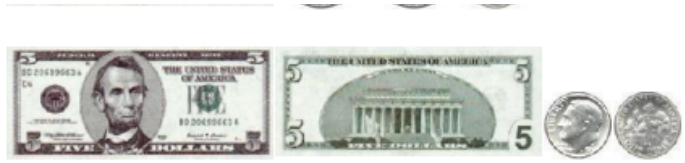

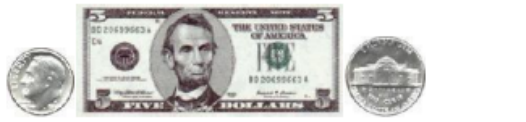

Add the coins

Grade 2 Counting Money Worksheet

Counting money – the 4 coins plus $1 and $5 bills

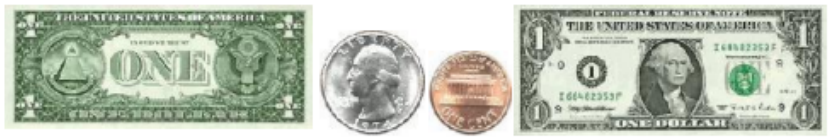

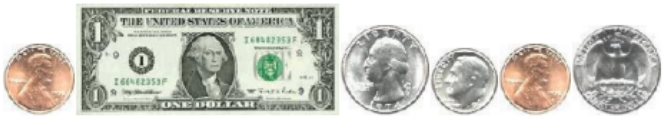

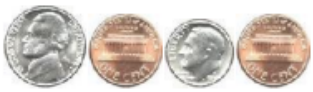

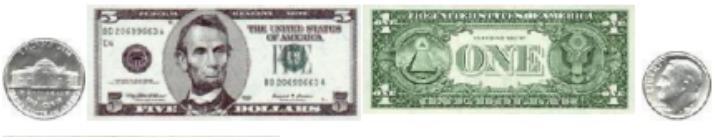

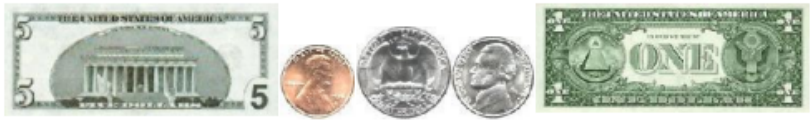

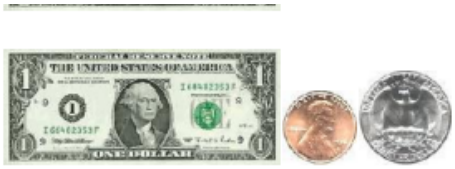

Add the coins